Übung 20 Name: _____

Parallele Geraden und Strecken - 2

1.

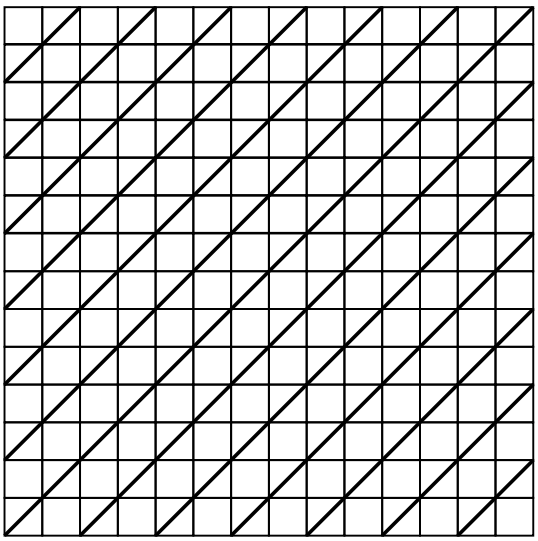

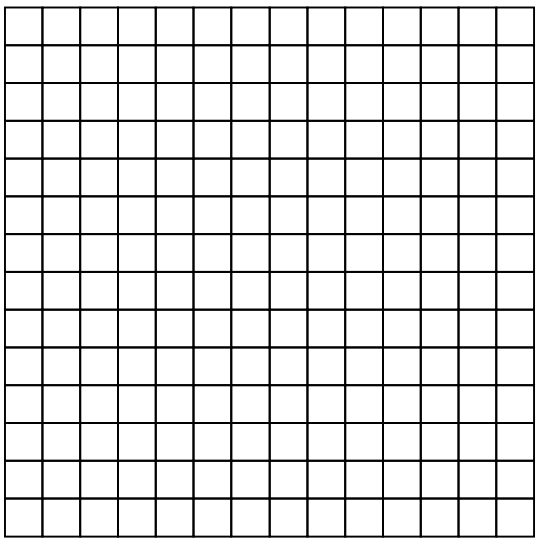

Zeichne die Muster der parallelen Linien nach.

2.

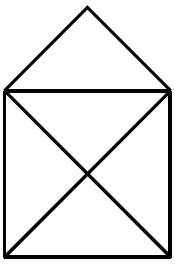

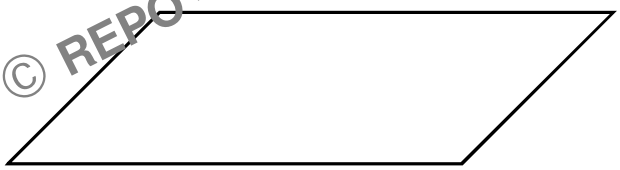

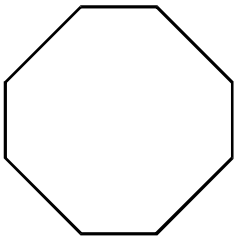

Übertrage die Flächen in dein Heft und zeichne parallele Linien mit der gleichen Farbe nach.

© REPO - Lern- und Lehrmedien

3.

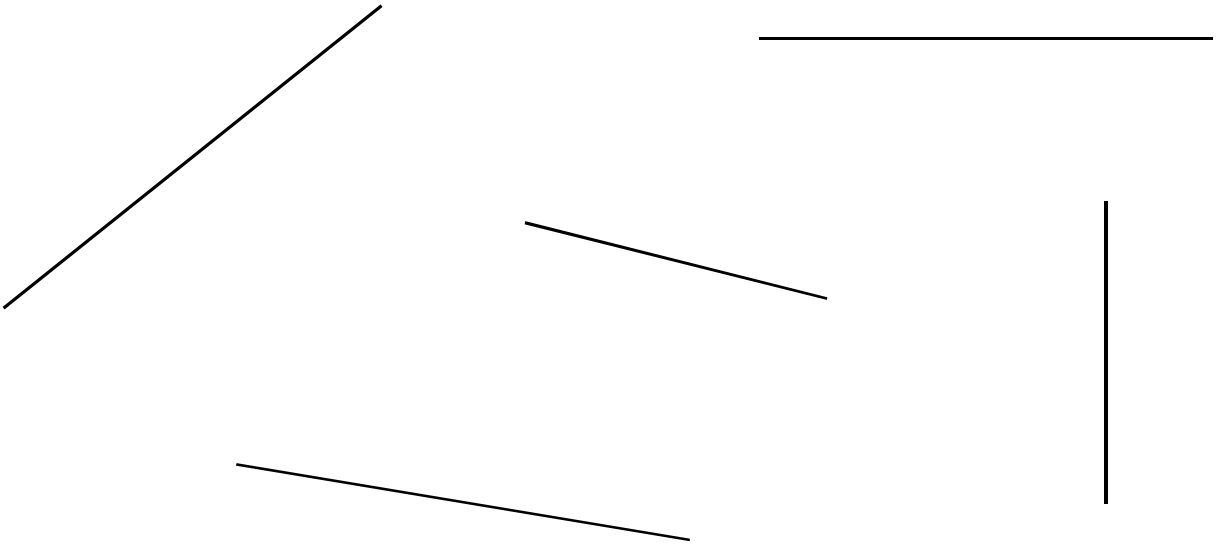

Zeichne zu den vorgegebenen Geraden jeweils noch zwei parallele Geraden!